муниципальное бюджетное дошкольное образовательное учреждение детский сад № 25 общеразвивающего вида МО город Новороссийск

Счёт

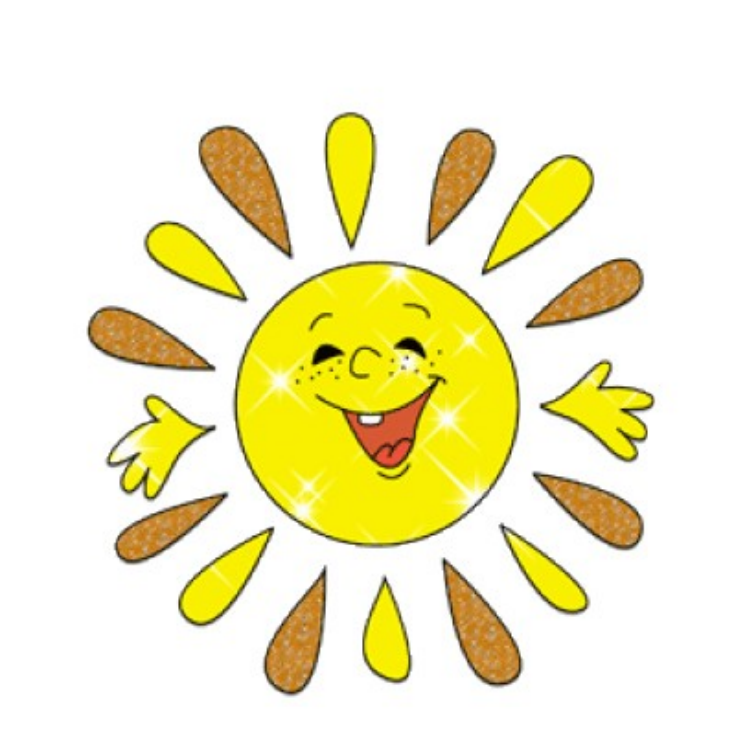

Воспитатель: Баженова Г. В..

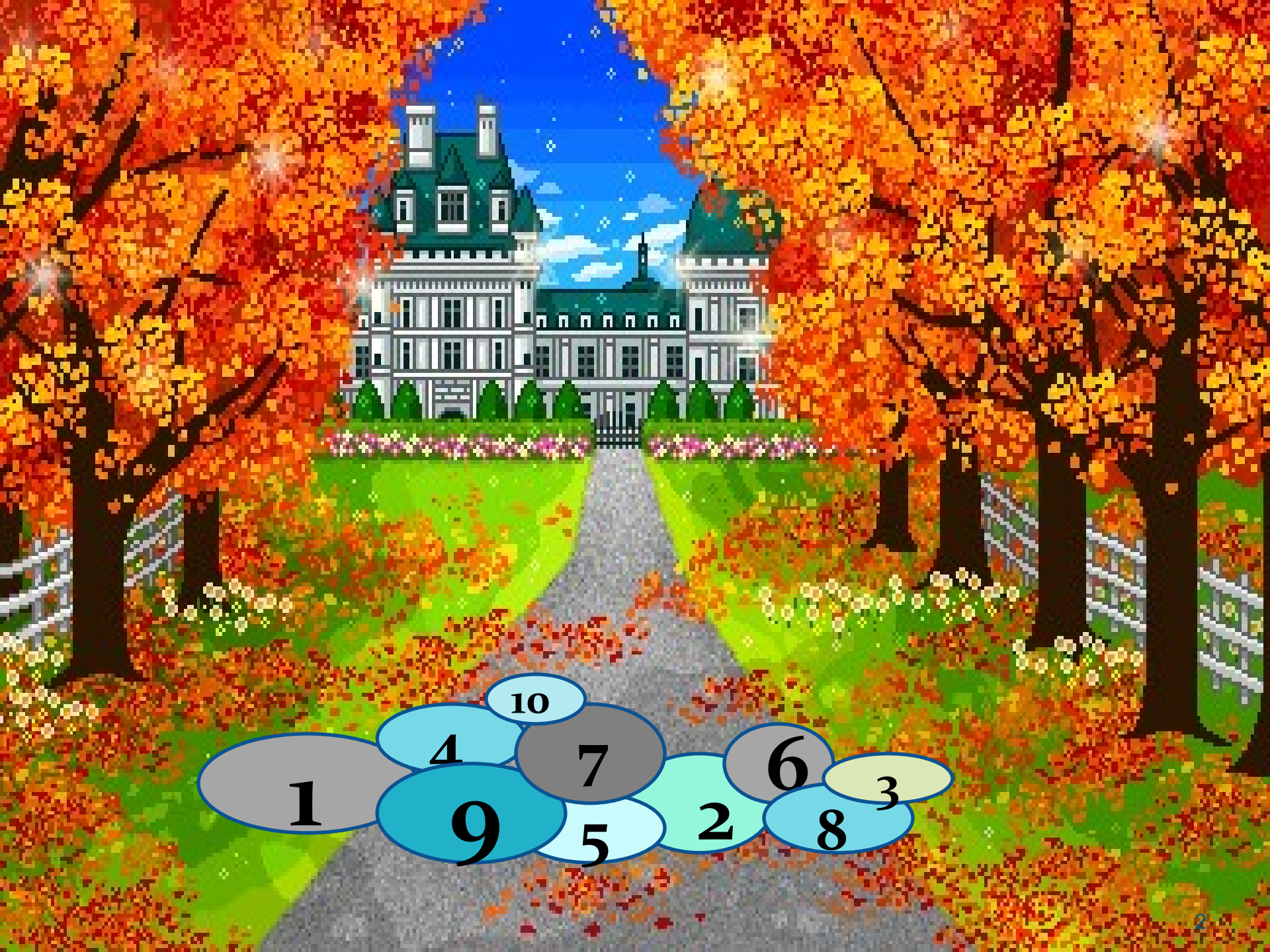
10
4
7
6
1
9
5
2
8
3

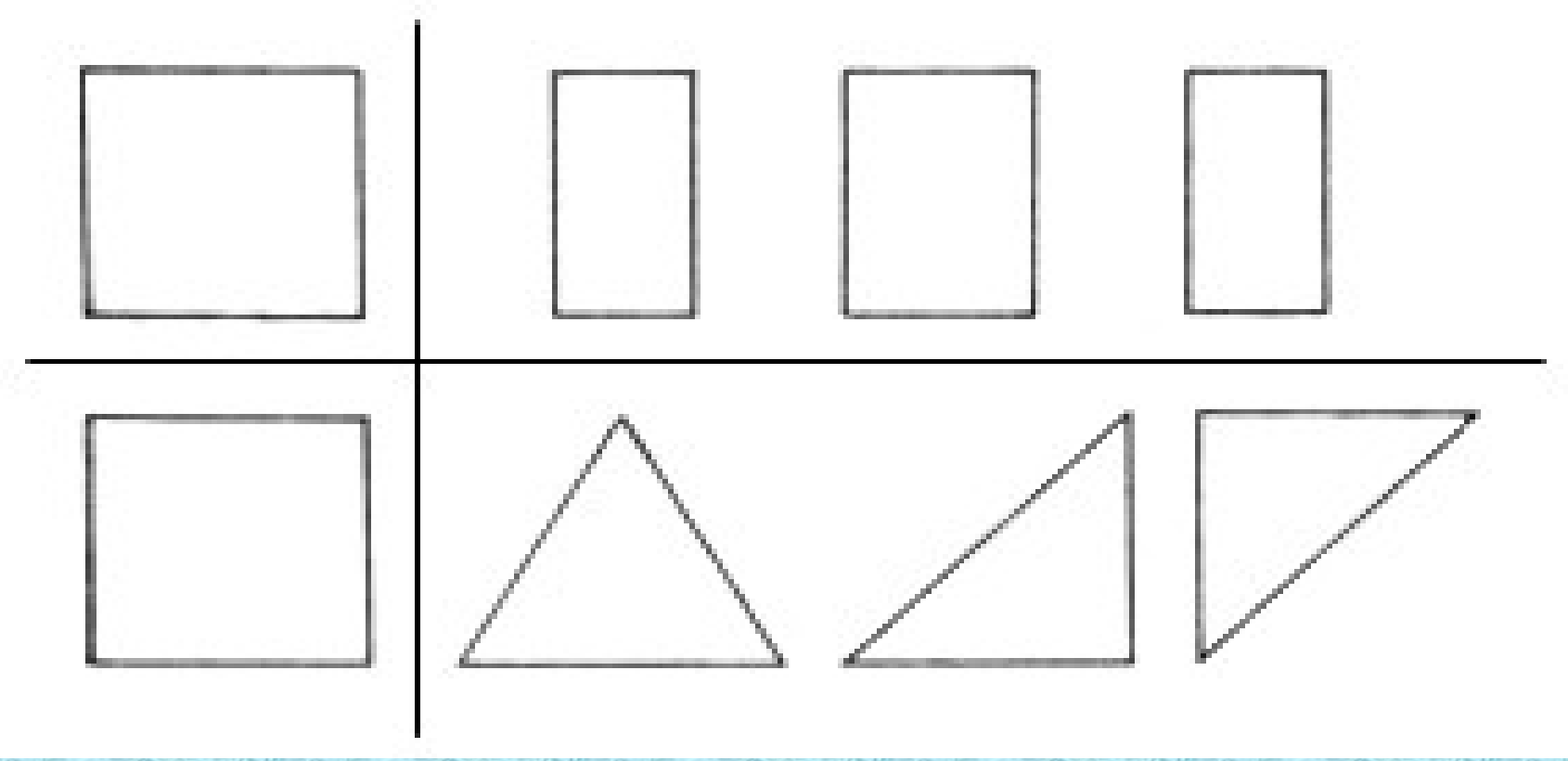

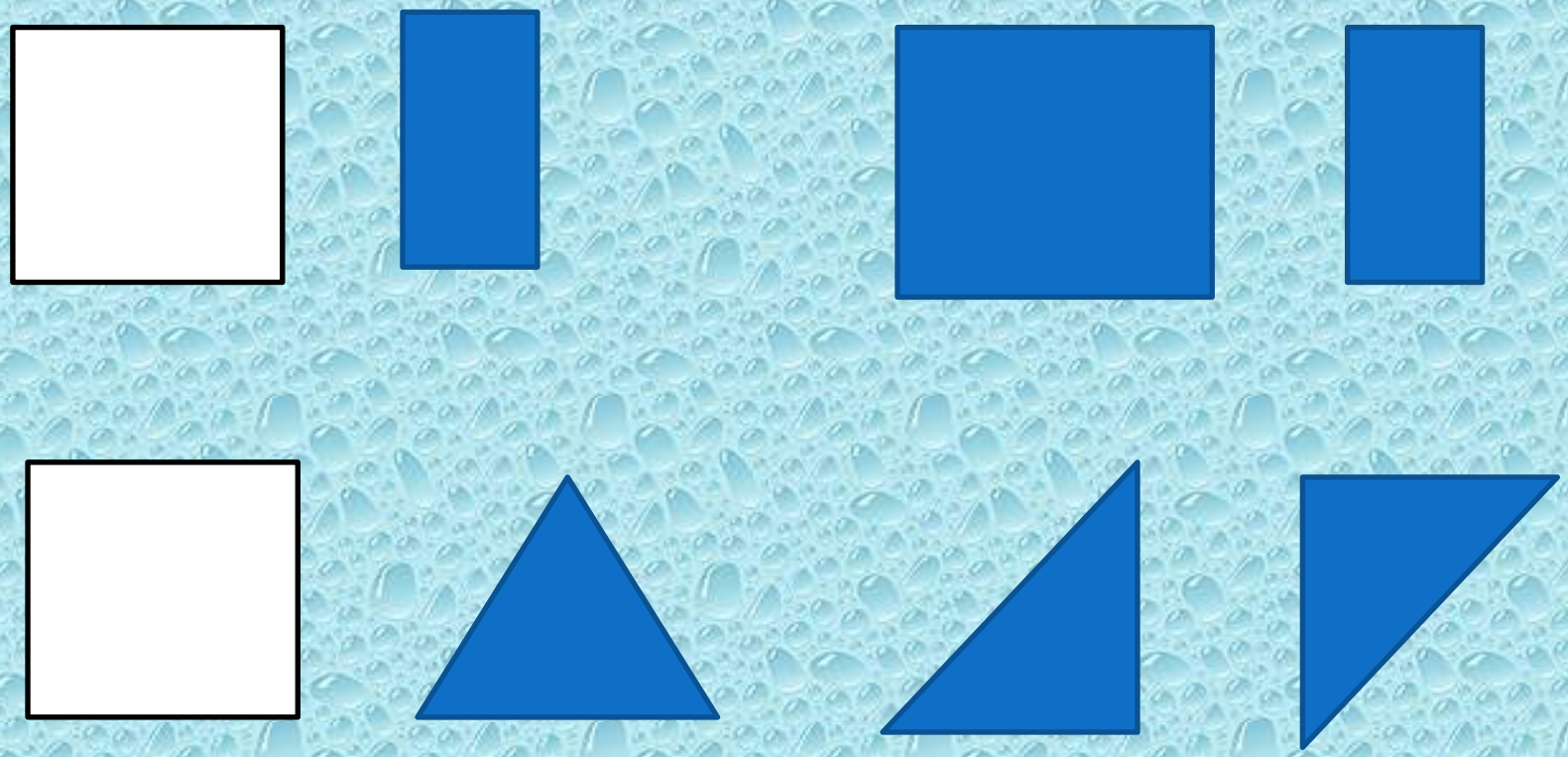

В каждом ряду фигур отметьте две такие, из которых можно составить квадрат.

Перечислите названия грибов. Назовите несъедобные грибы

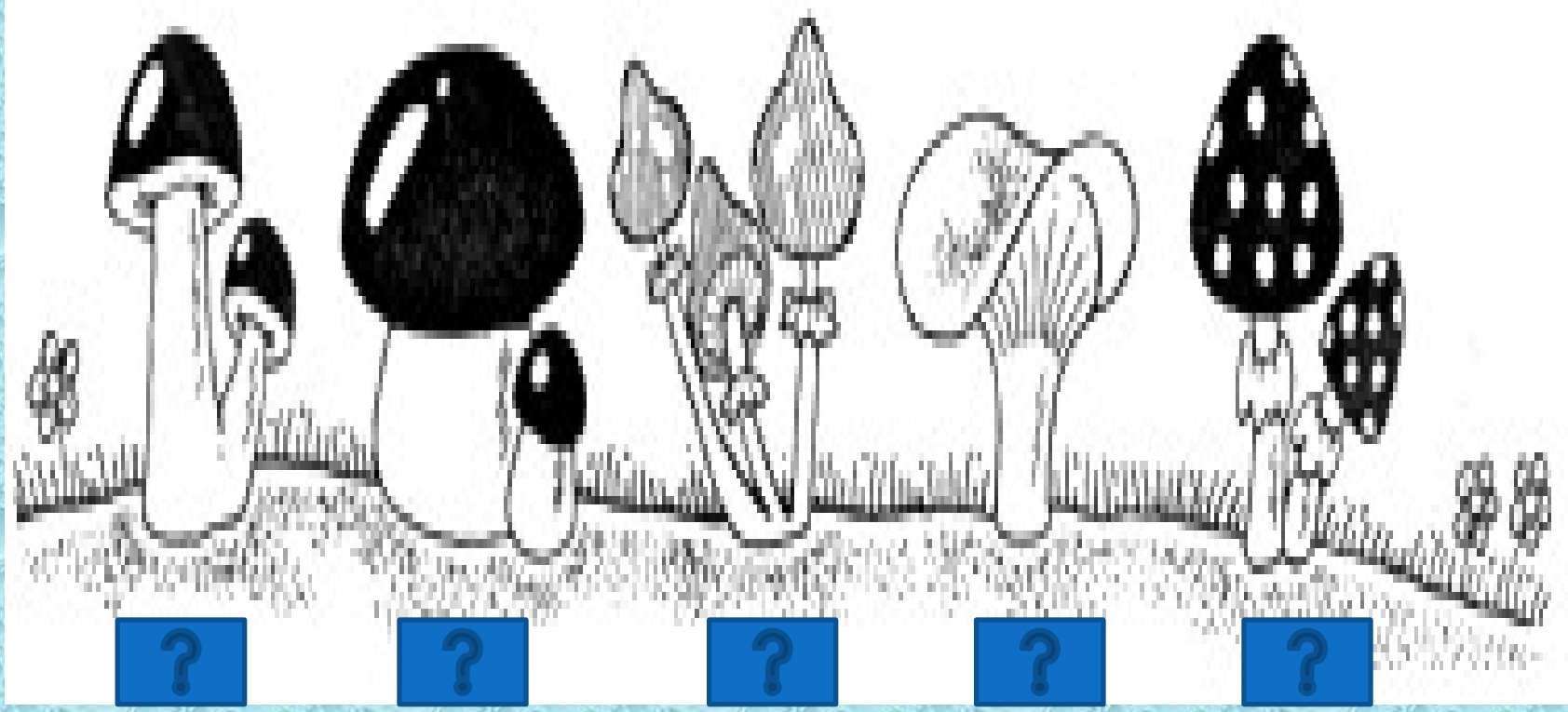

- **Подберезовик**

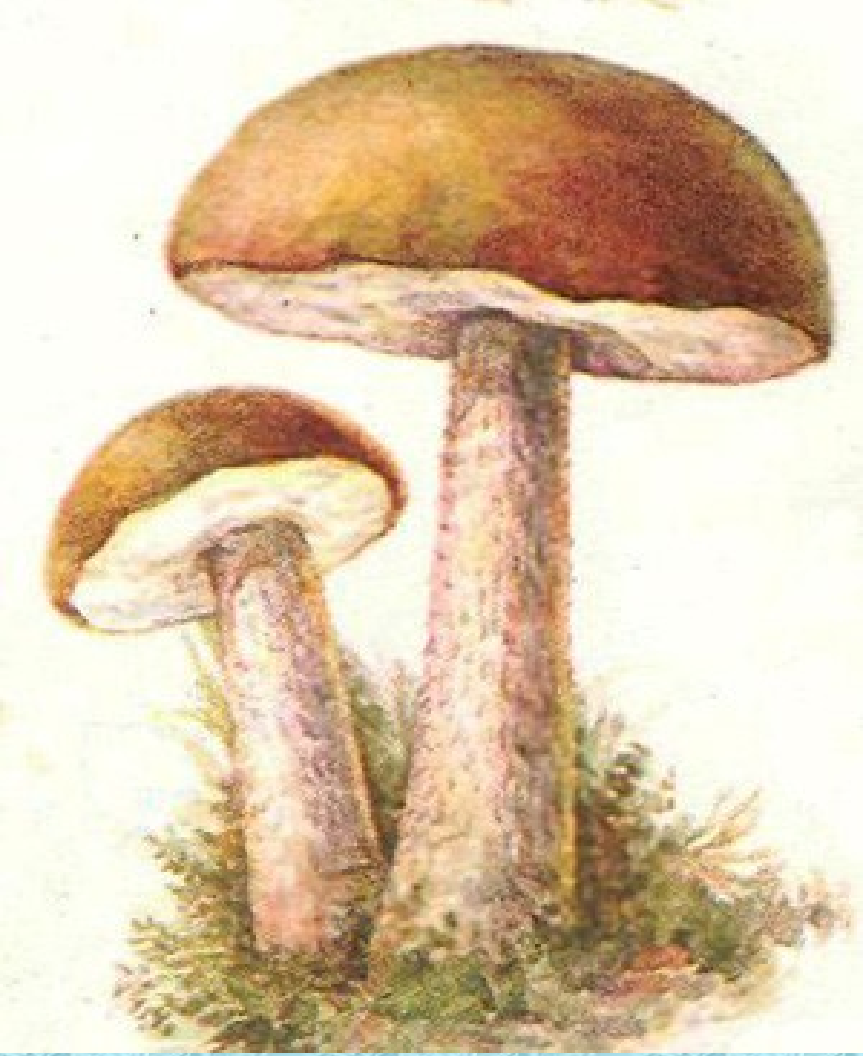

- **Белый гриб (боровик)**

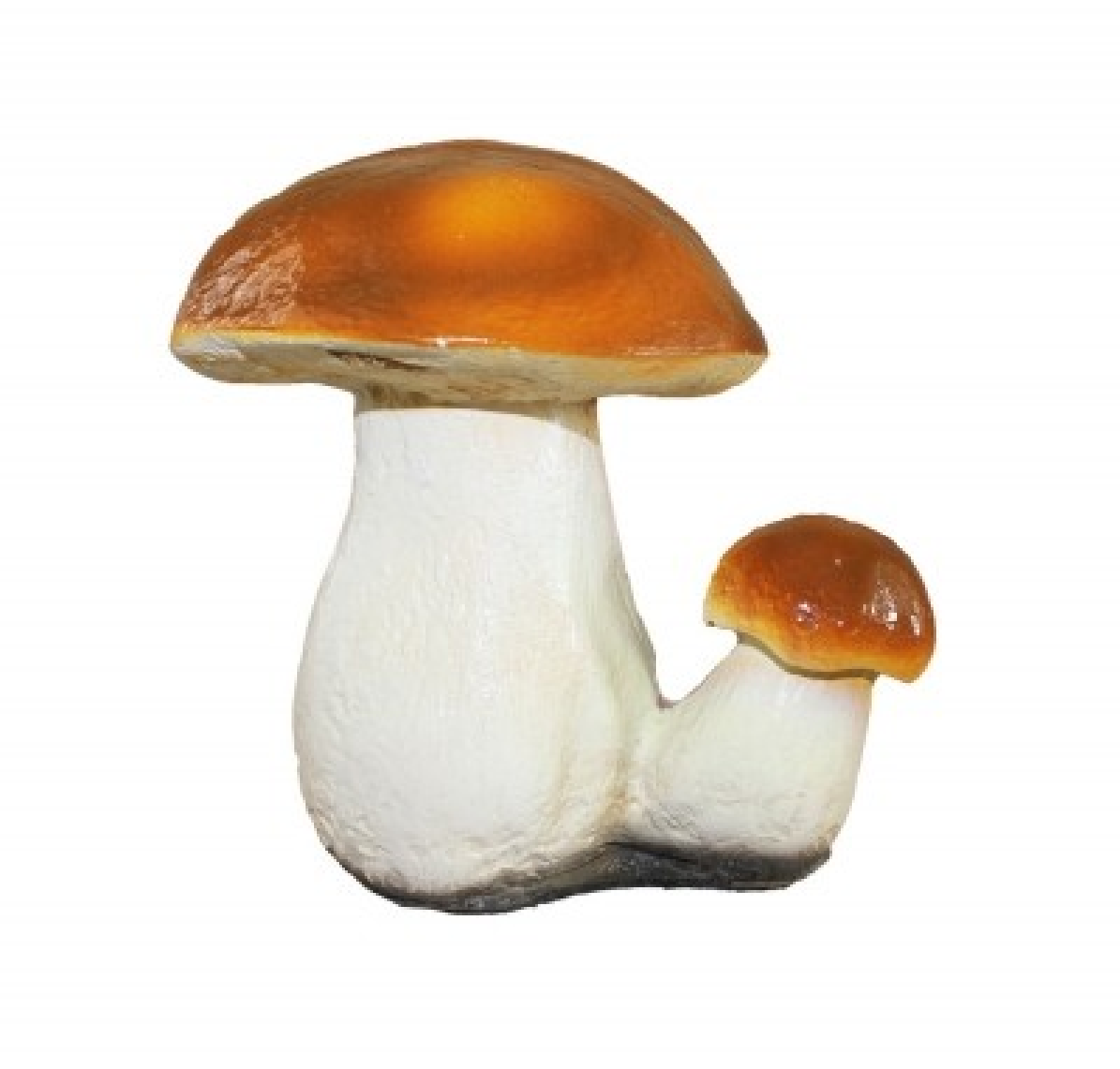

Бледная поганка

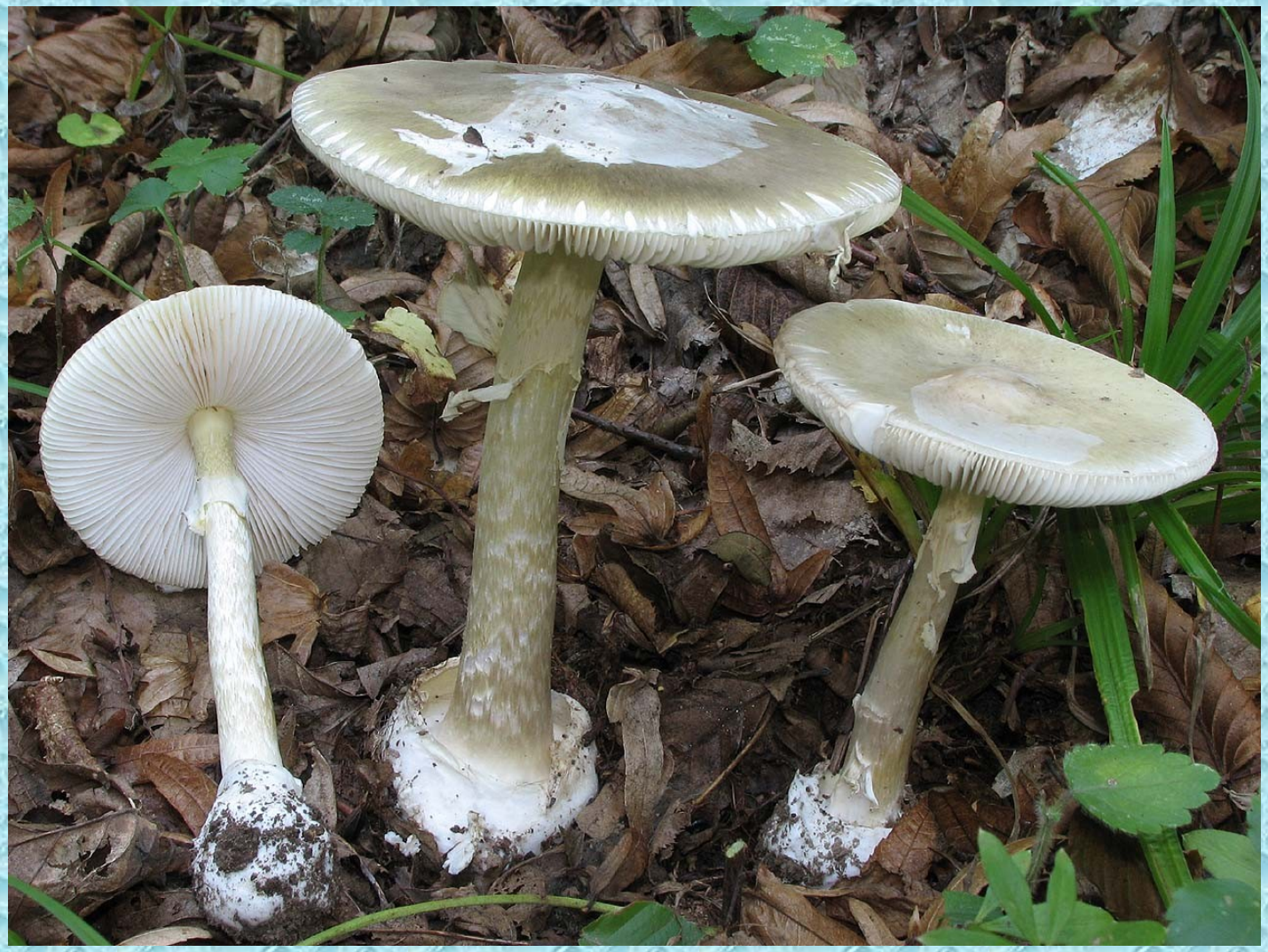

Груздь

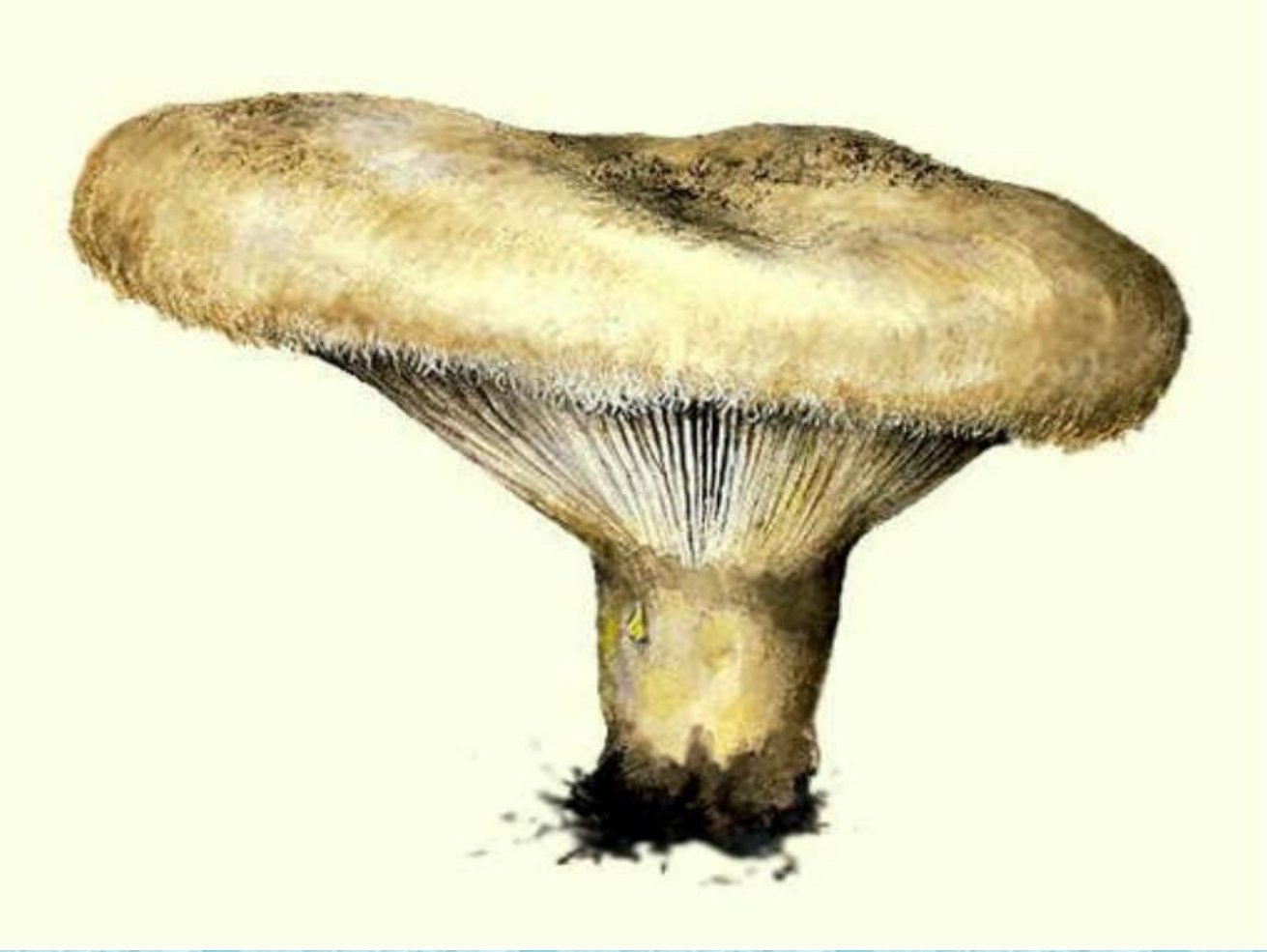

- **Мухомор**

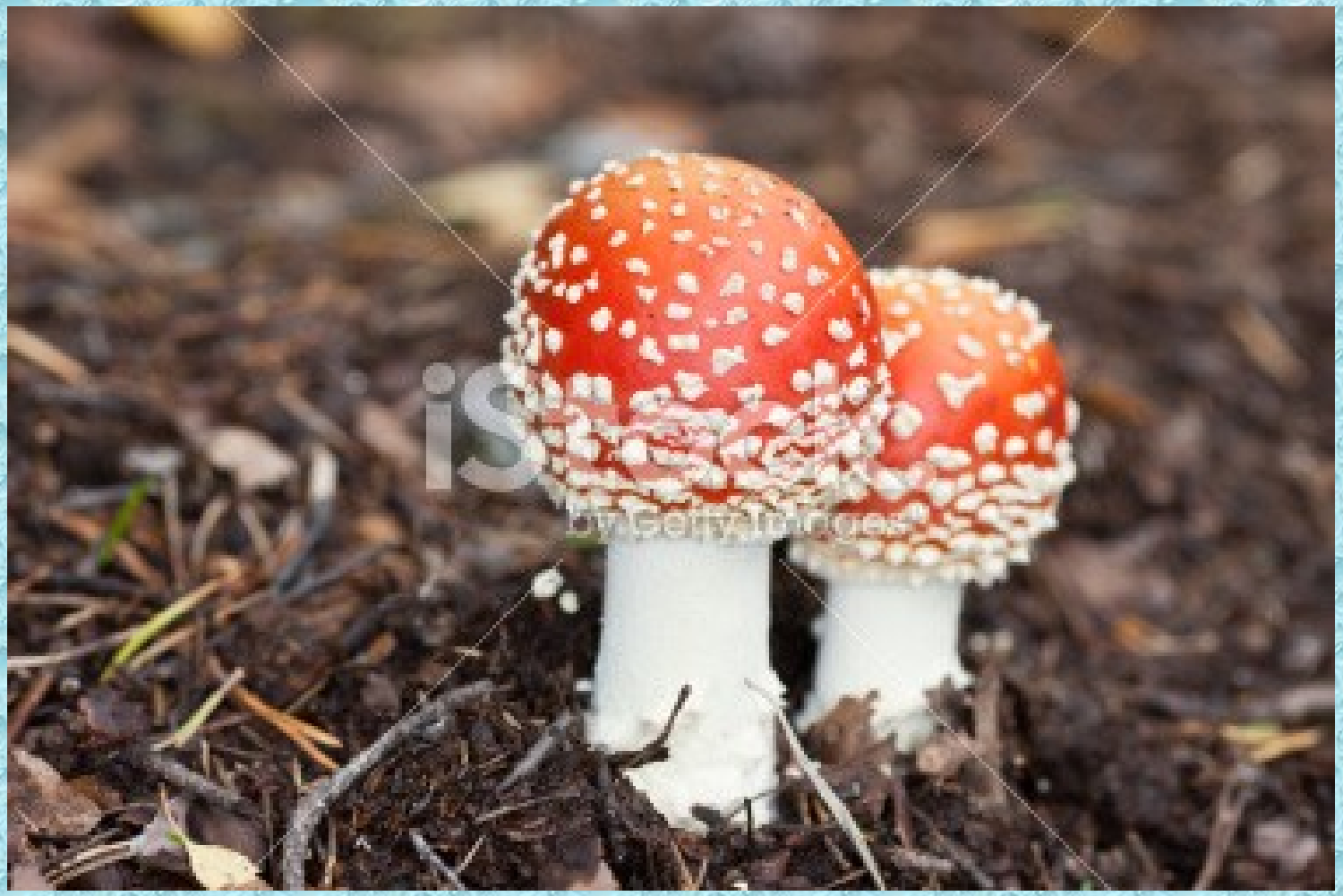

- Сосчитайте предметы в каждом прямоугольнике

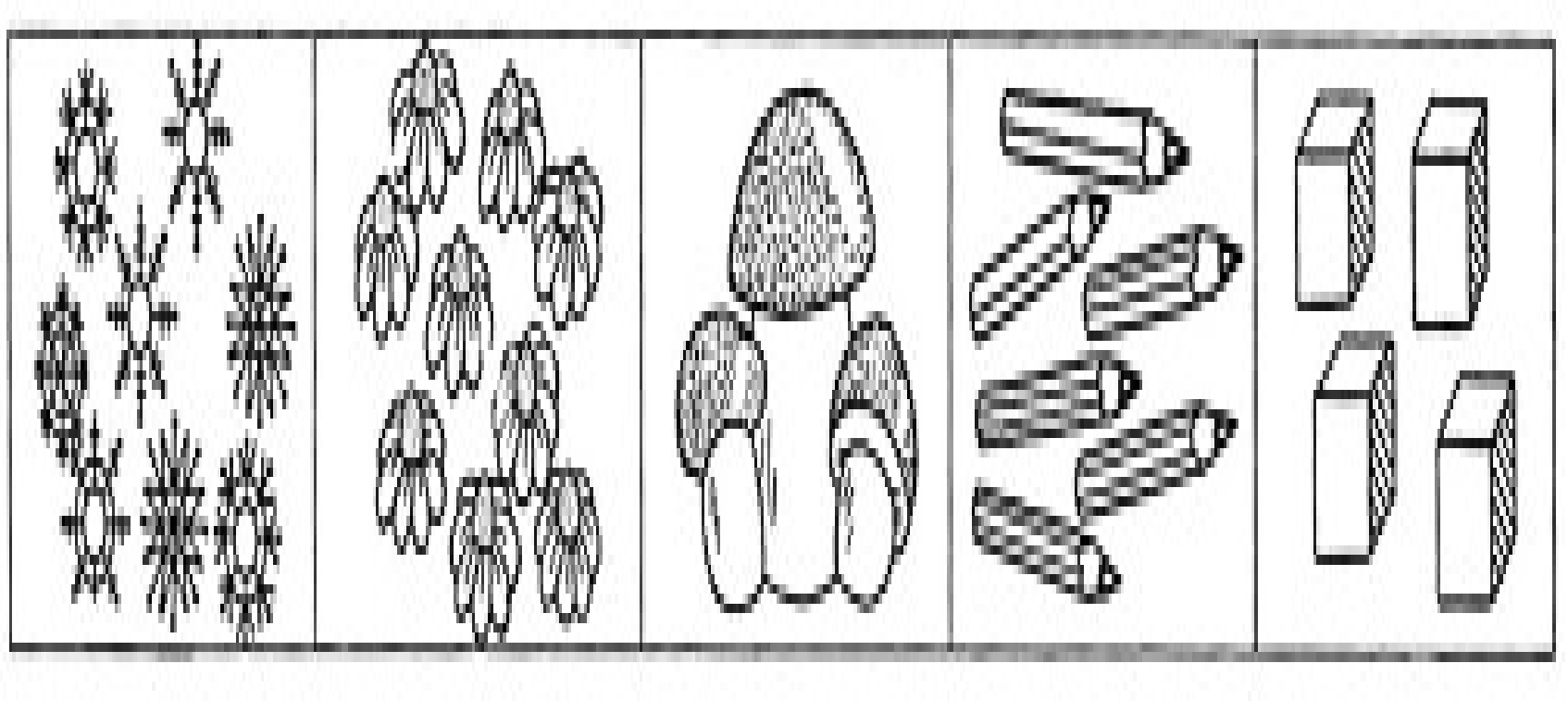

Сосчитайте предметы в каждом прямоугольнике

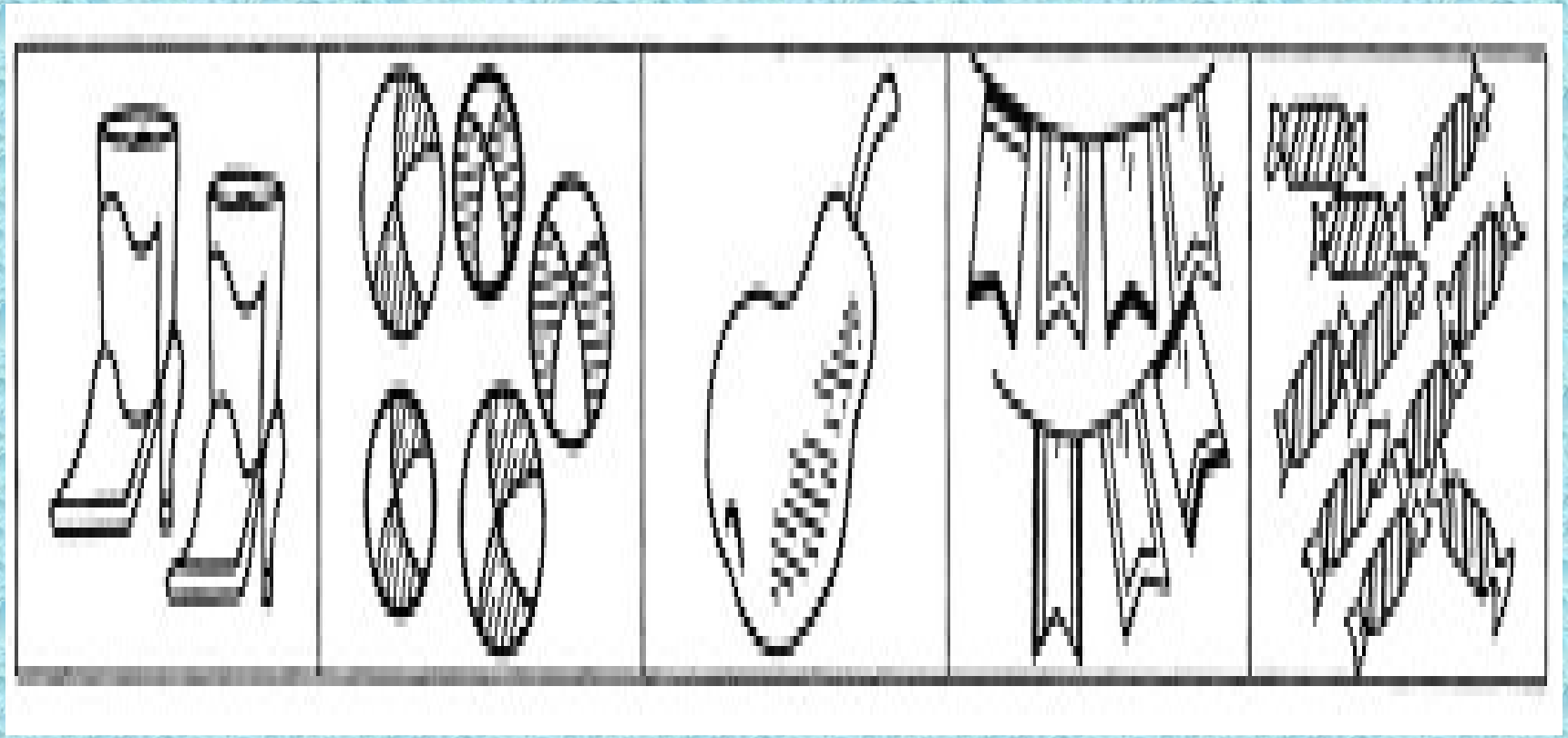

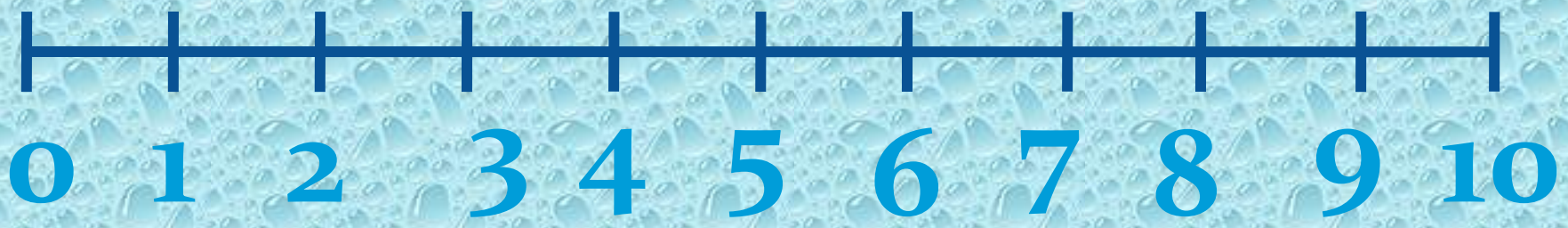

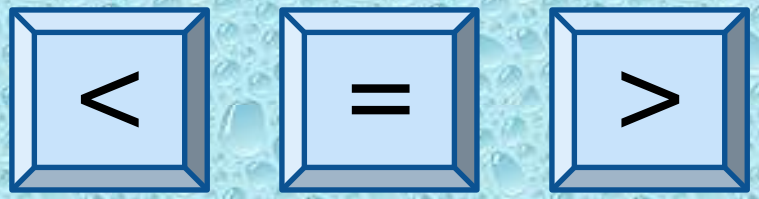

6 < 9

8 > 7

5 < 7

3 > 2

4 = 4

2 < 6

5 = 5

8 < 10

4 > 3

Запиши предыдущие и последующие числа («соседей») для данных чисел:

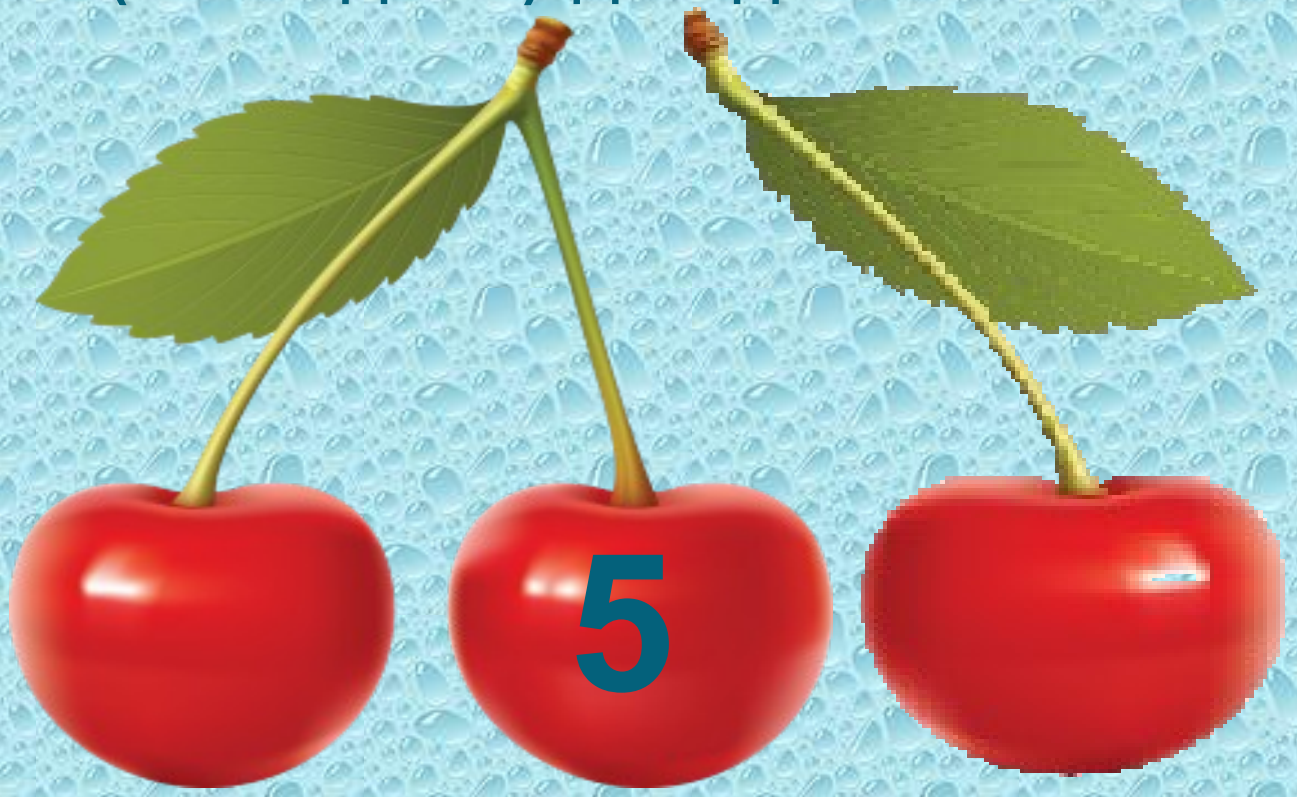

1 2 3 4 5 6 7 8 9 10

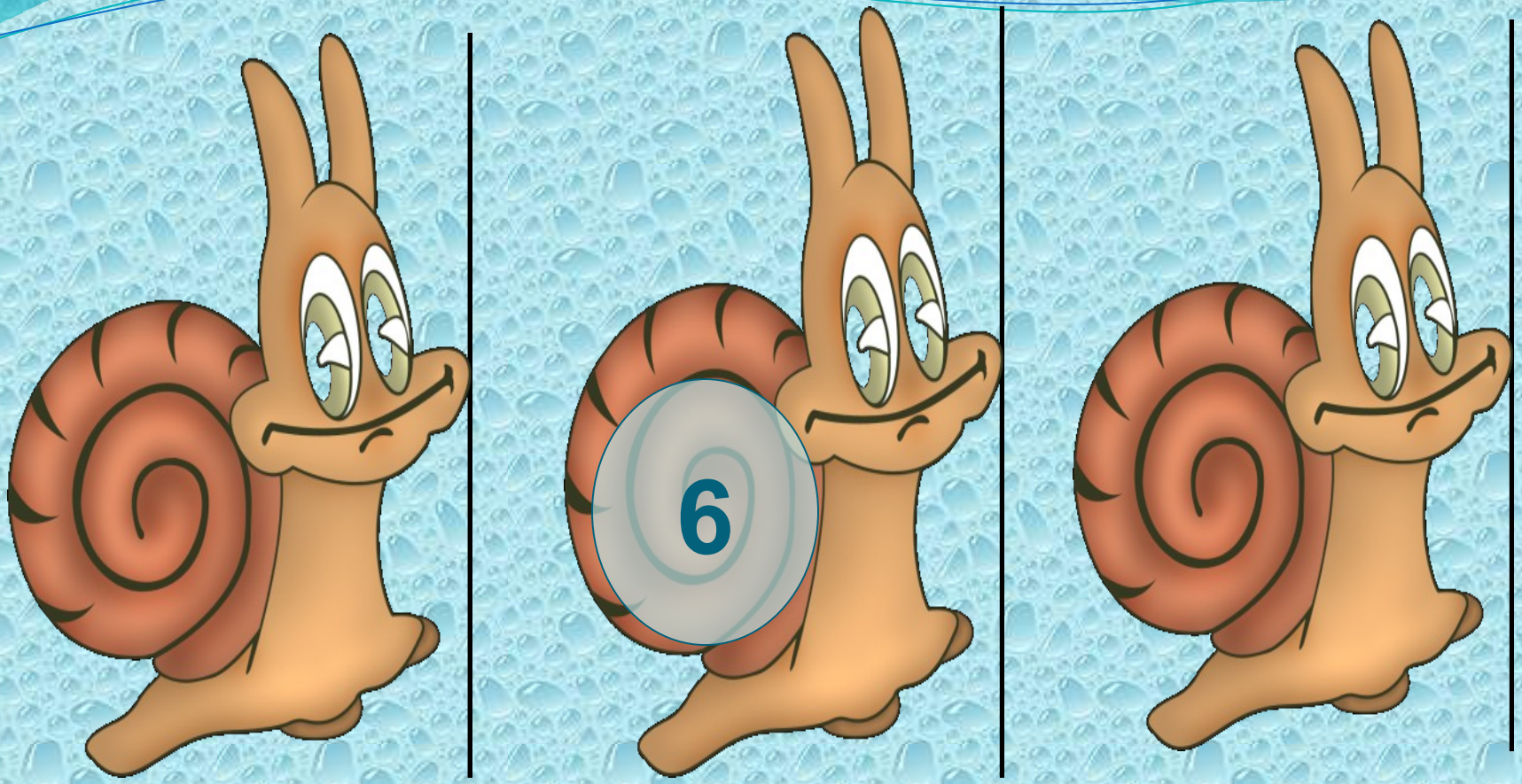

1 2 3 4 5 6 7 8 9 10

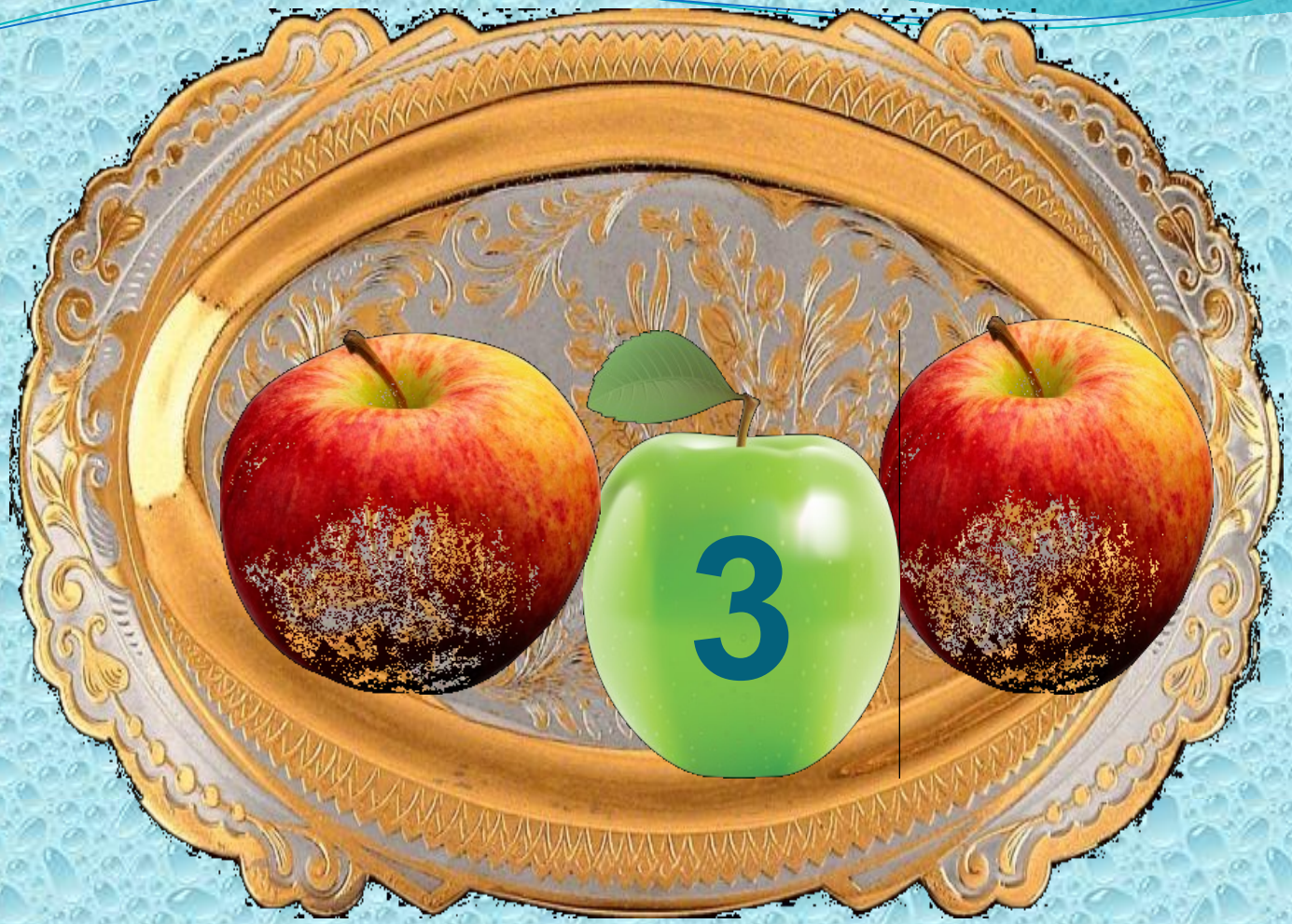

1 2 3 4 5 6 7 8 9 10

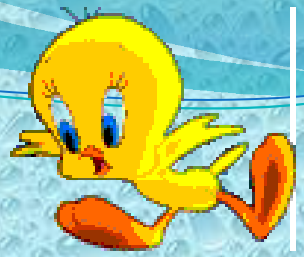

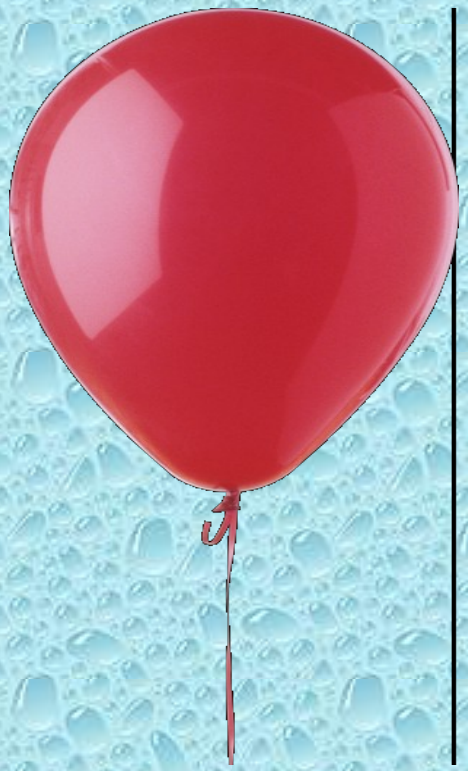

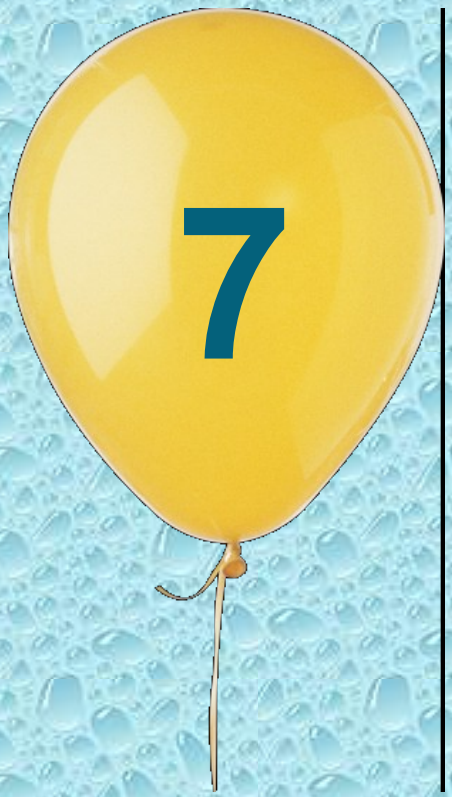

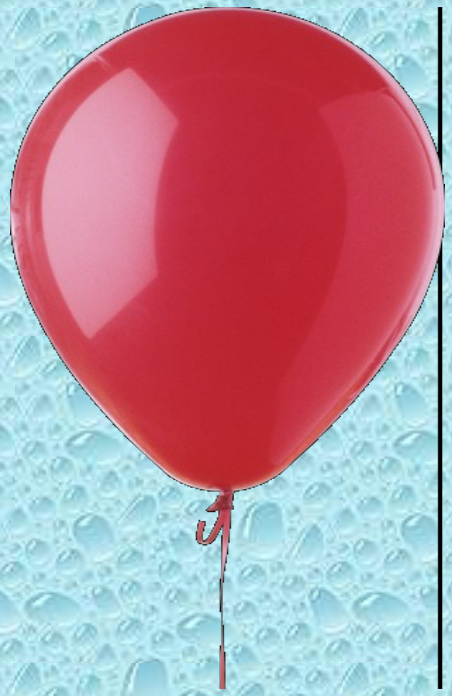

0 1 2 3 4 5 6 7 8 9

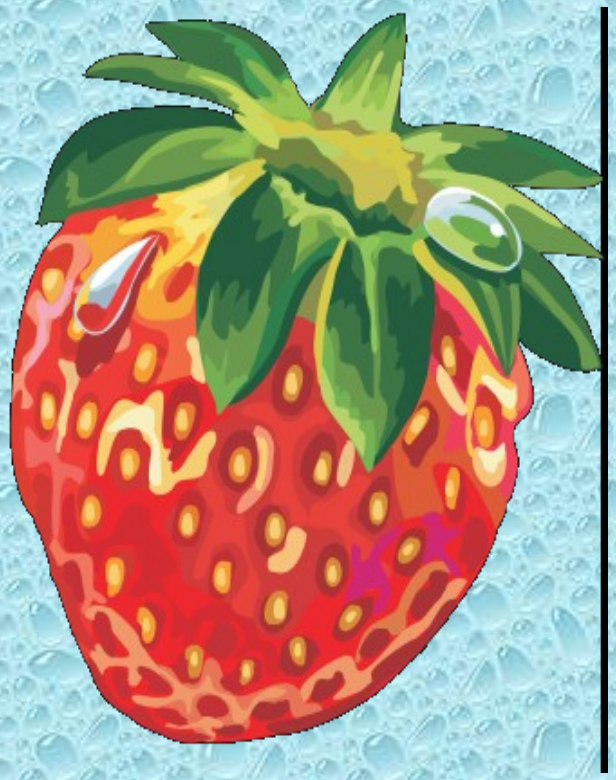

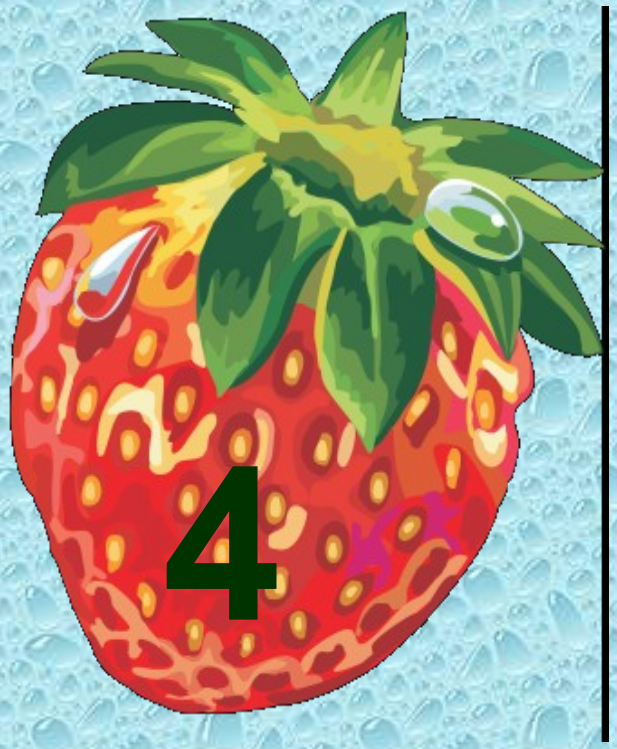

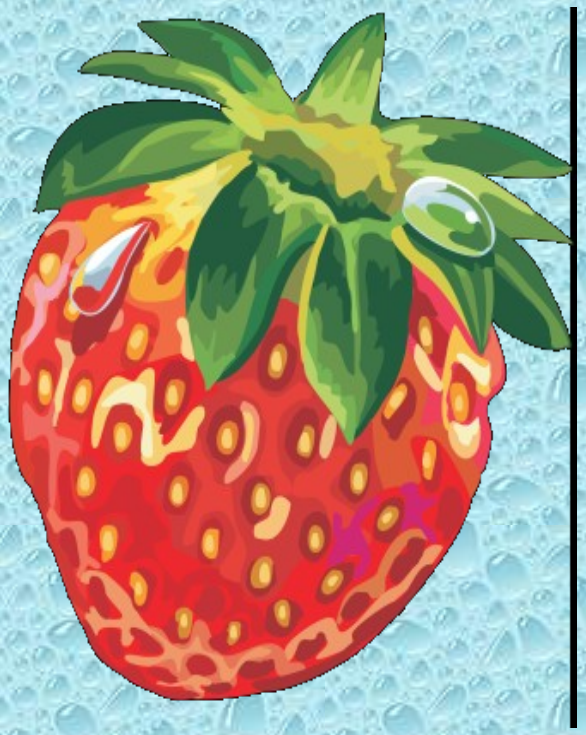

1 2 3 4 5 6 7 8 9 10

Приветствую вас на планете Математика!

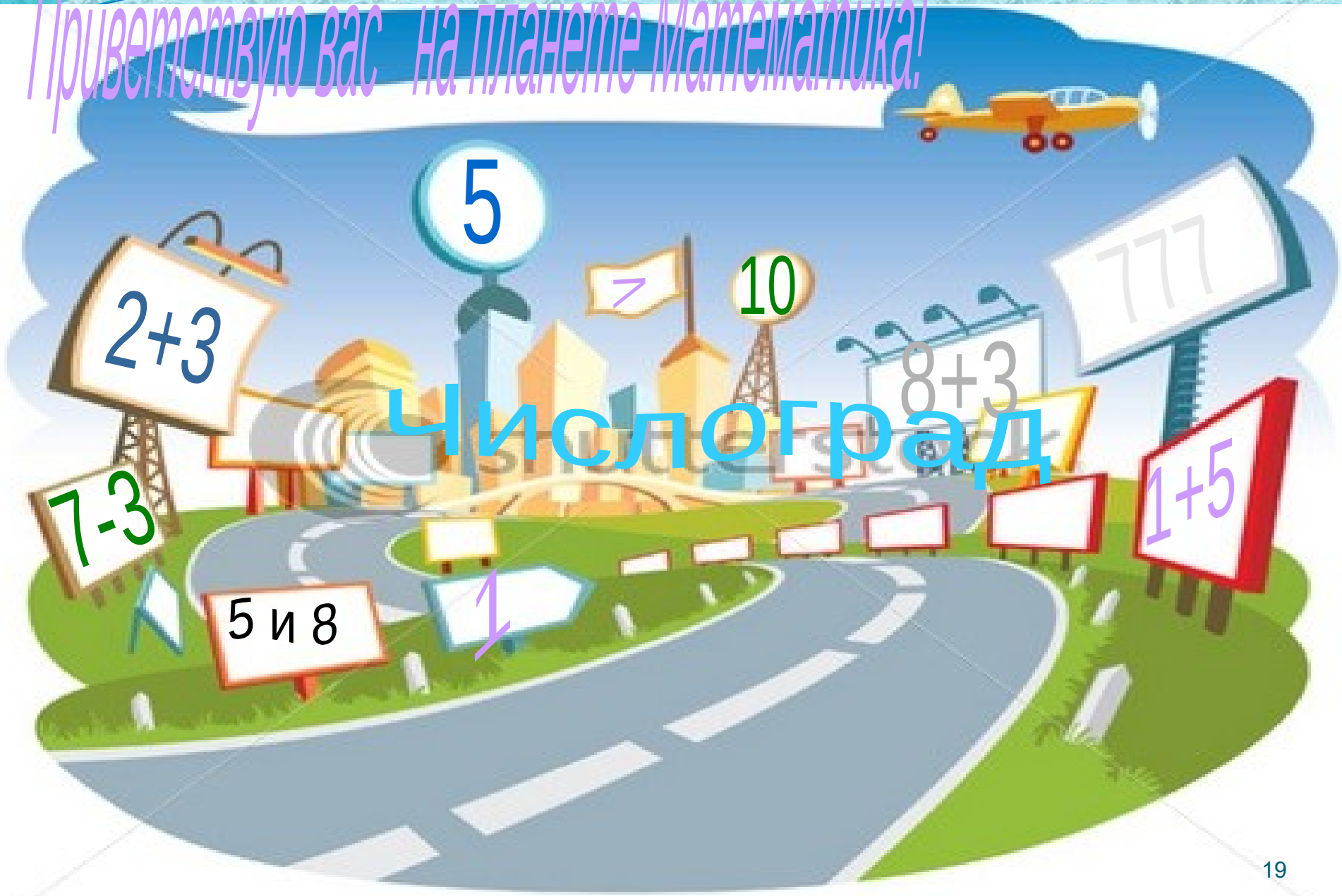

У какой фигуры больше всех углов?

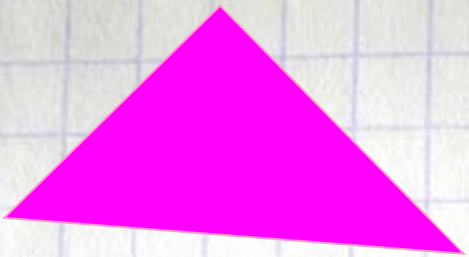

треугольник

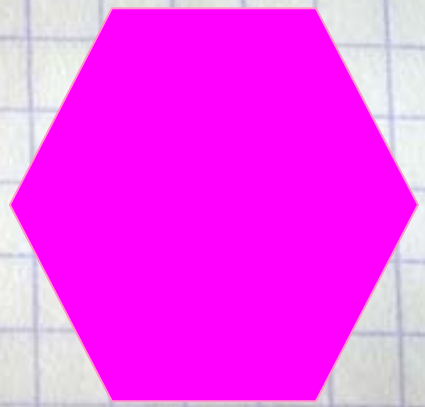

шестиугольник

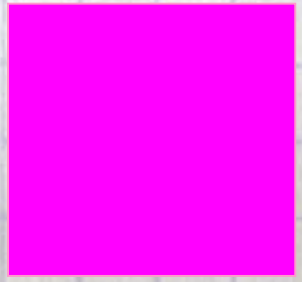

квадрат

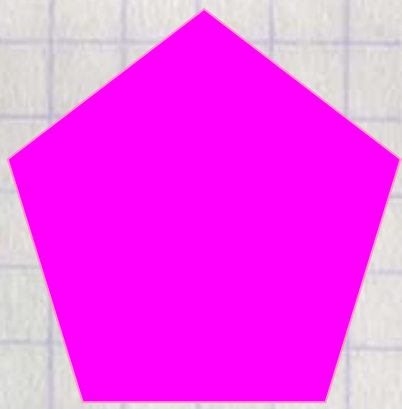

пятиугольник

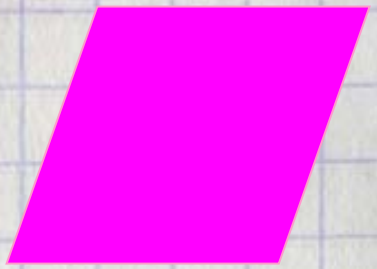

параллелограмм

У какой фигуры три стороны и три угла?

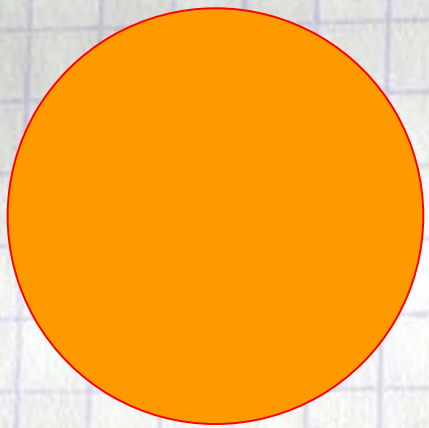

круг

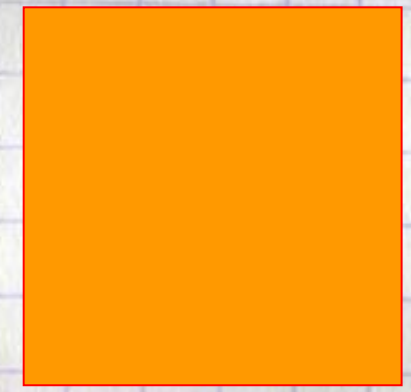

квадрат

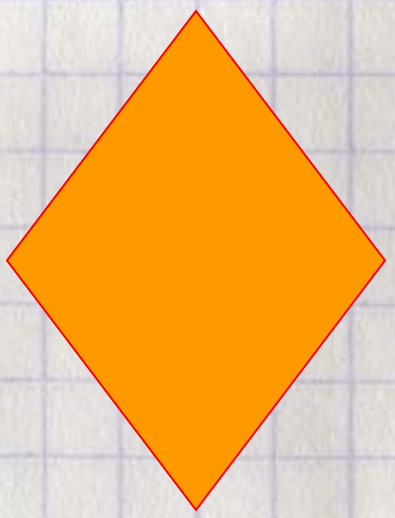

ромб

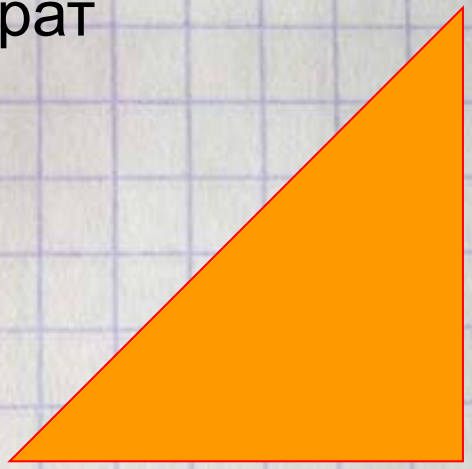

треугольник

Какая фигура называется прямоугольник?

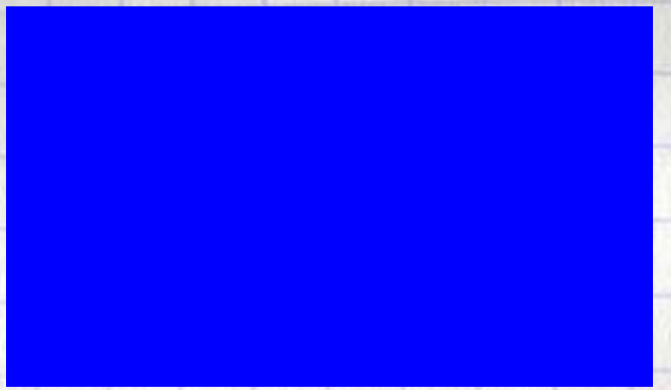

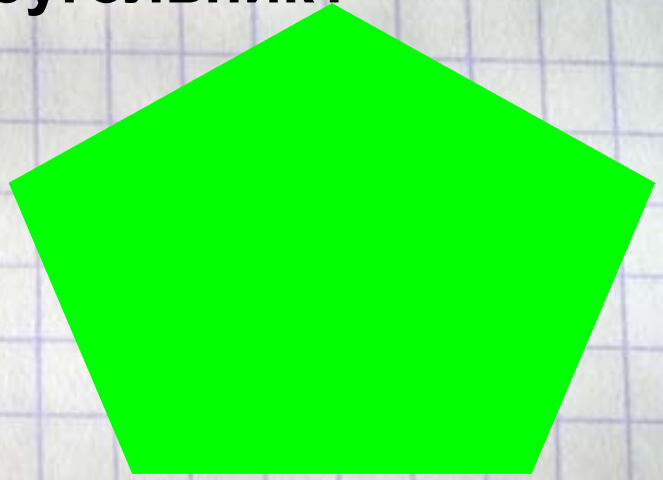

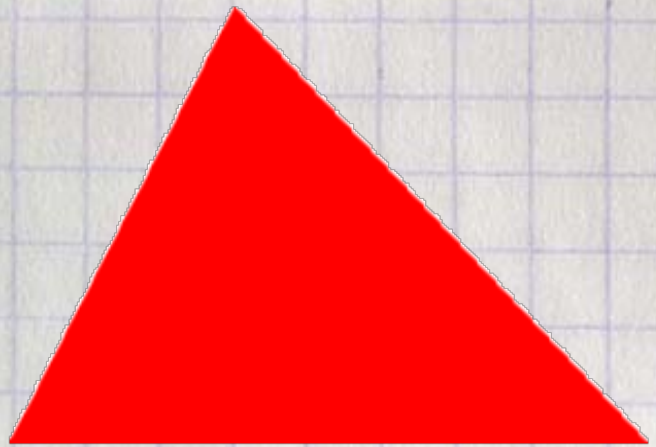

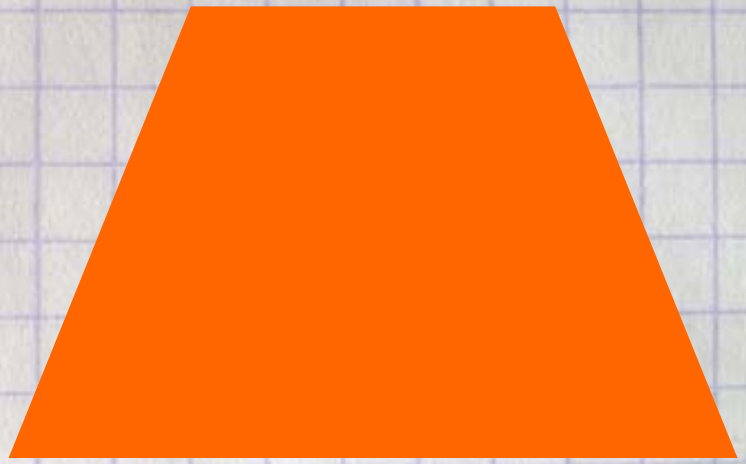

ЗАСЕЛИ ДОМИКИ ЧИСЛАМИ ТАК, ЧТОБЫ СОСЕДИ В СУММЕ ДАВАЛИ НОМЕР ДОМА.

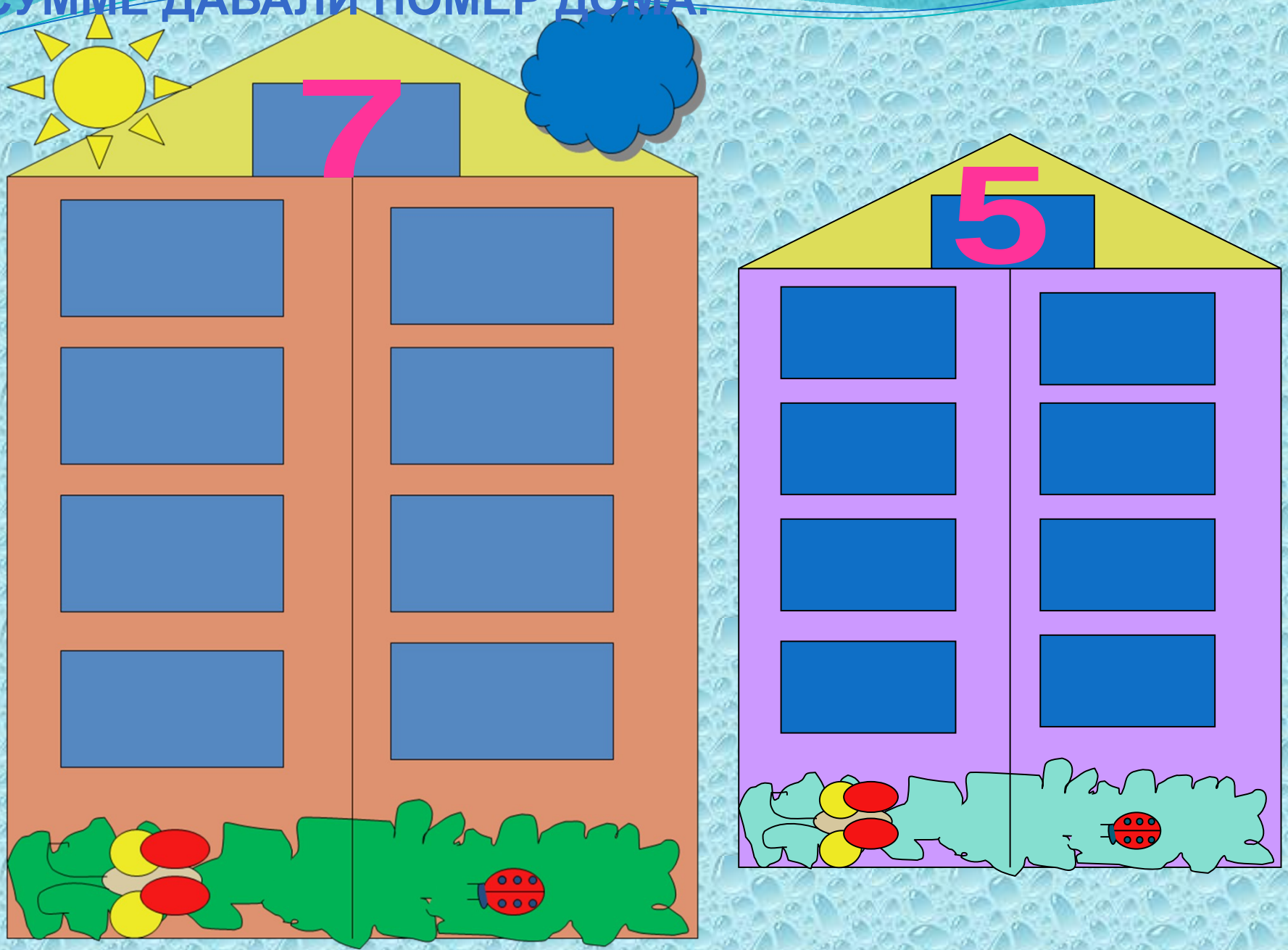